Centro Educacional Líbano Brasileiro

Professora: Iara Ferreira

Turma: JI – Educação Infantil

Disciplina: Matemática

1-

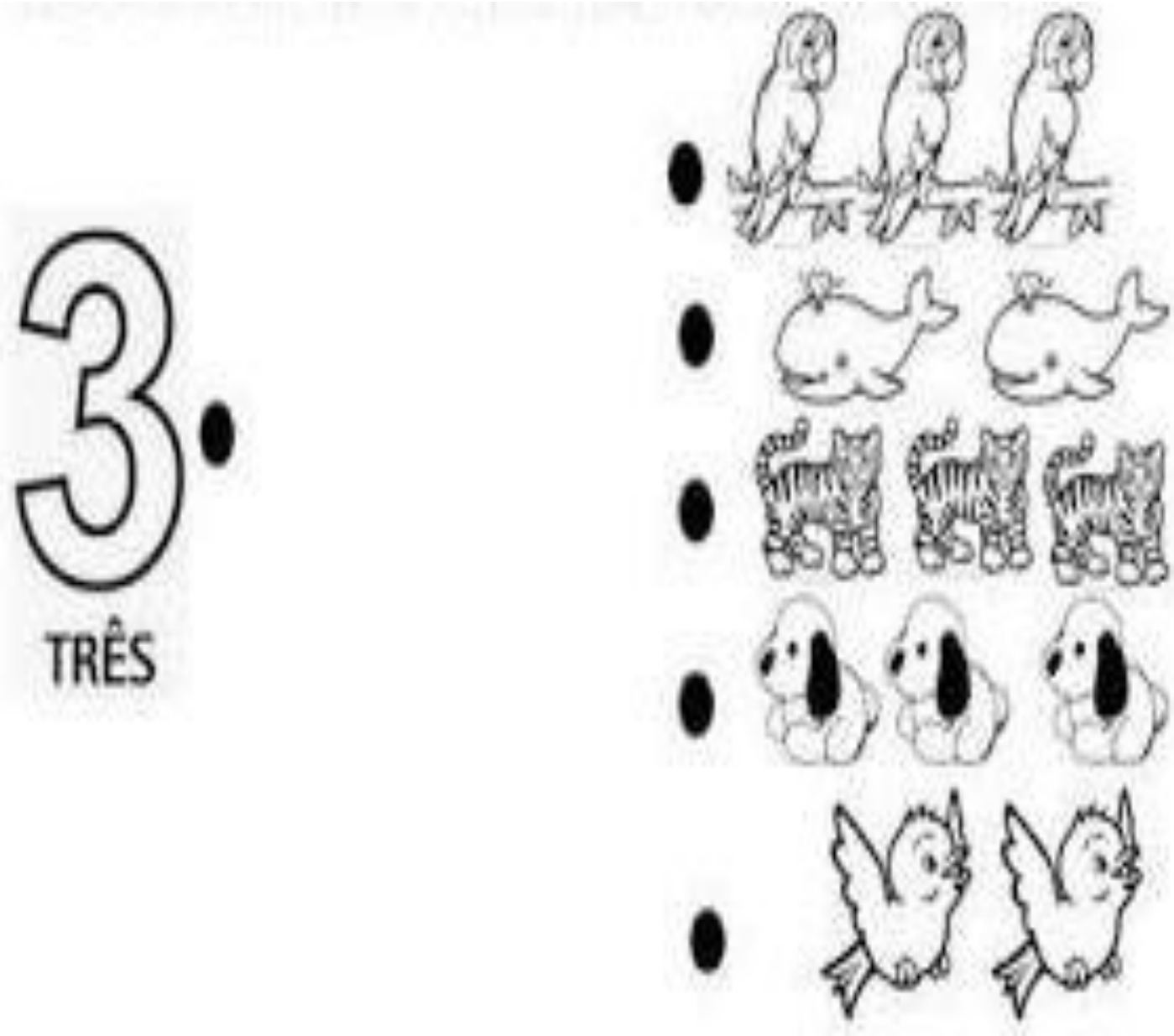

Ligue o número 3 à quantidade correspondente de elementos.

2-

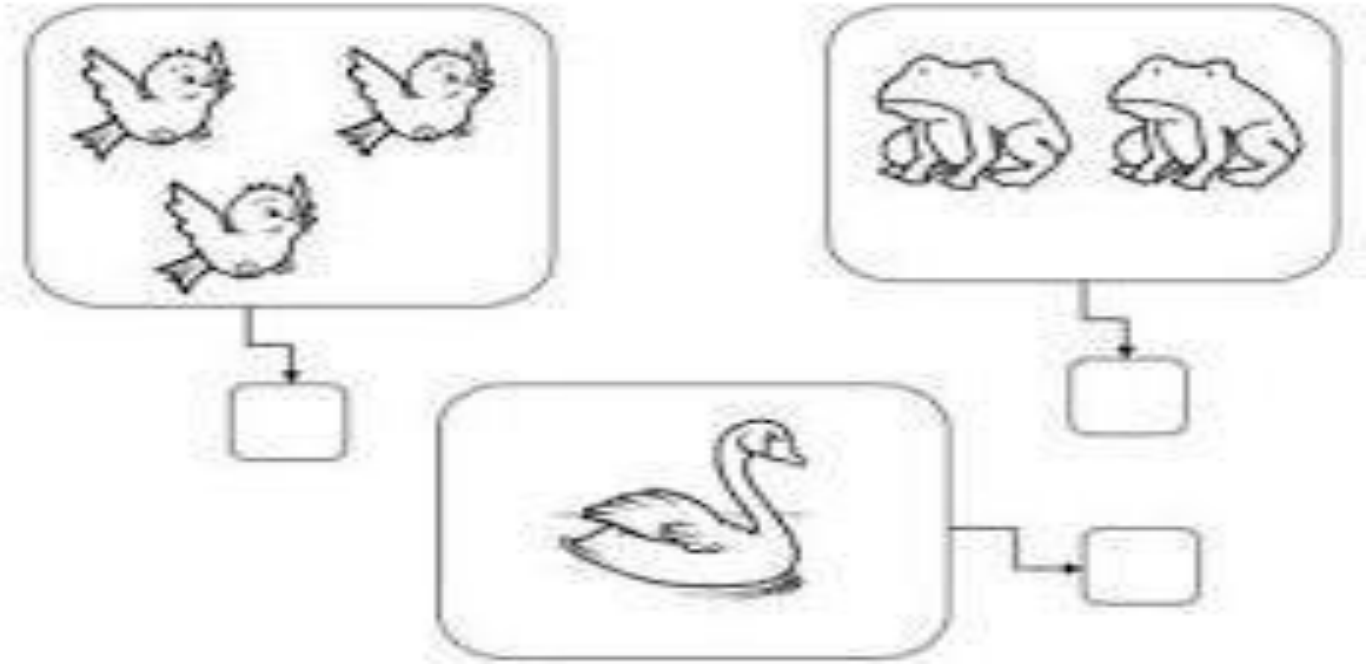

Escreva a quantidade de elementos que há em cada conjunto.

3-

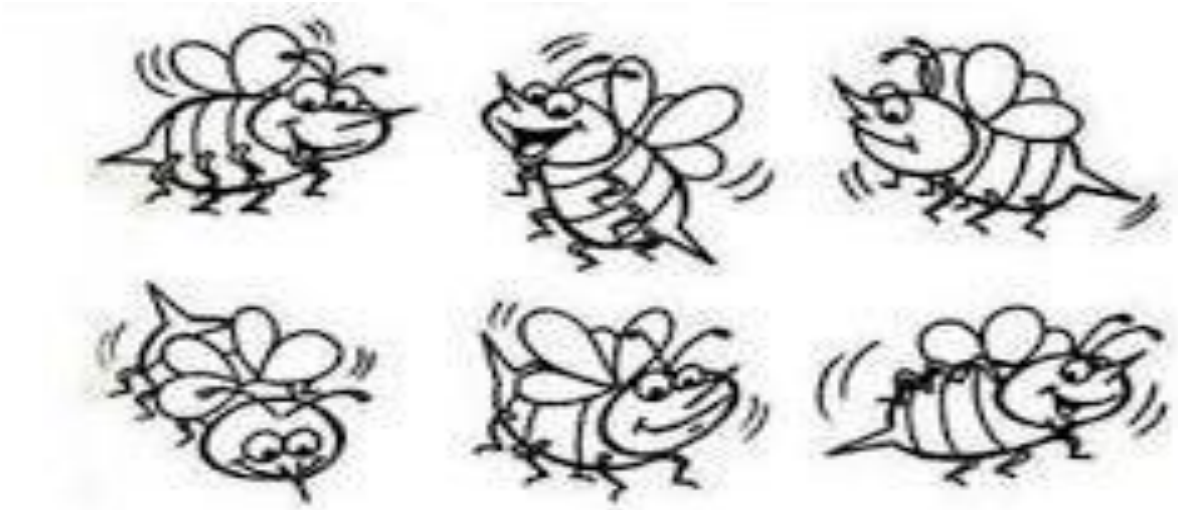

Pinte três e depois escreva os números abaixo.

0 ....

1 ....

2 ....

3 ....

4-

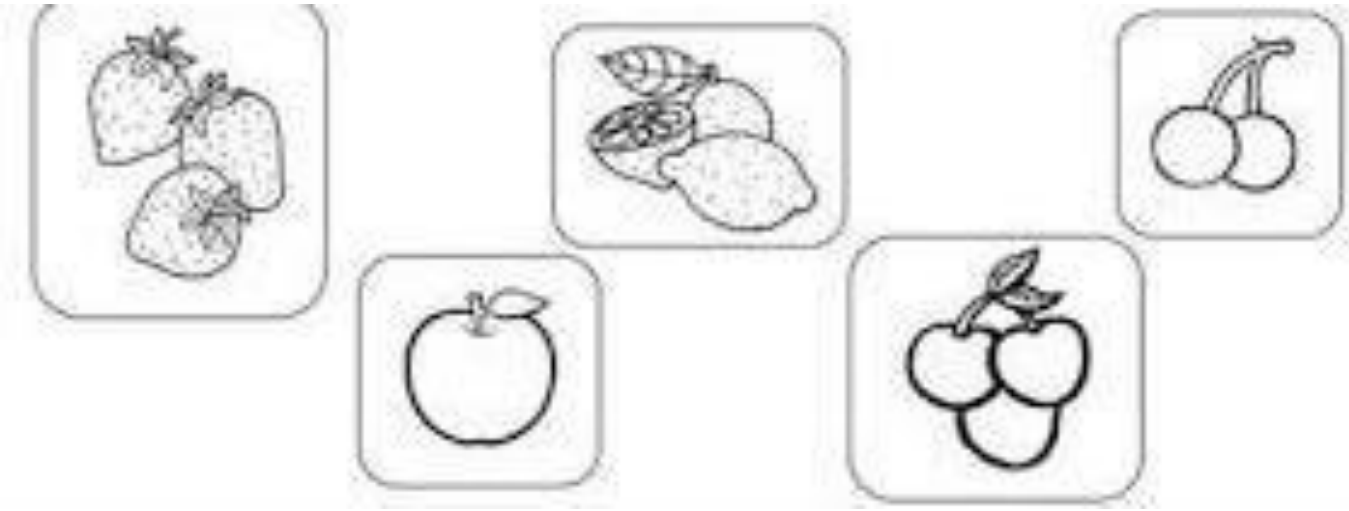

Pinte os conjuntos que possuem três elementos.

5-

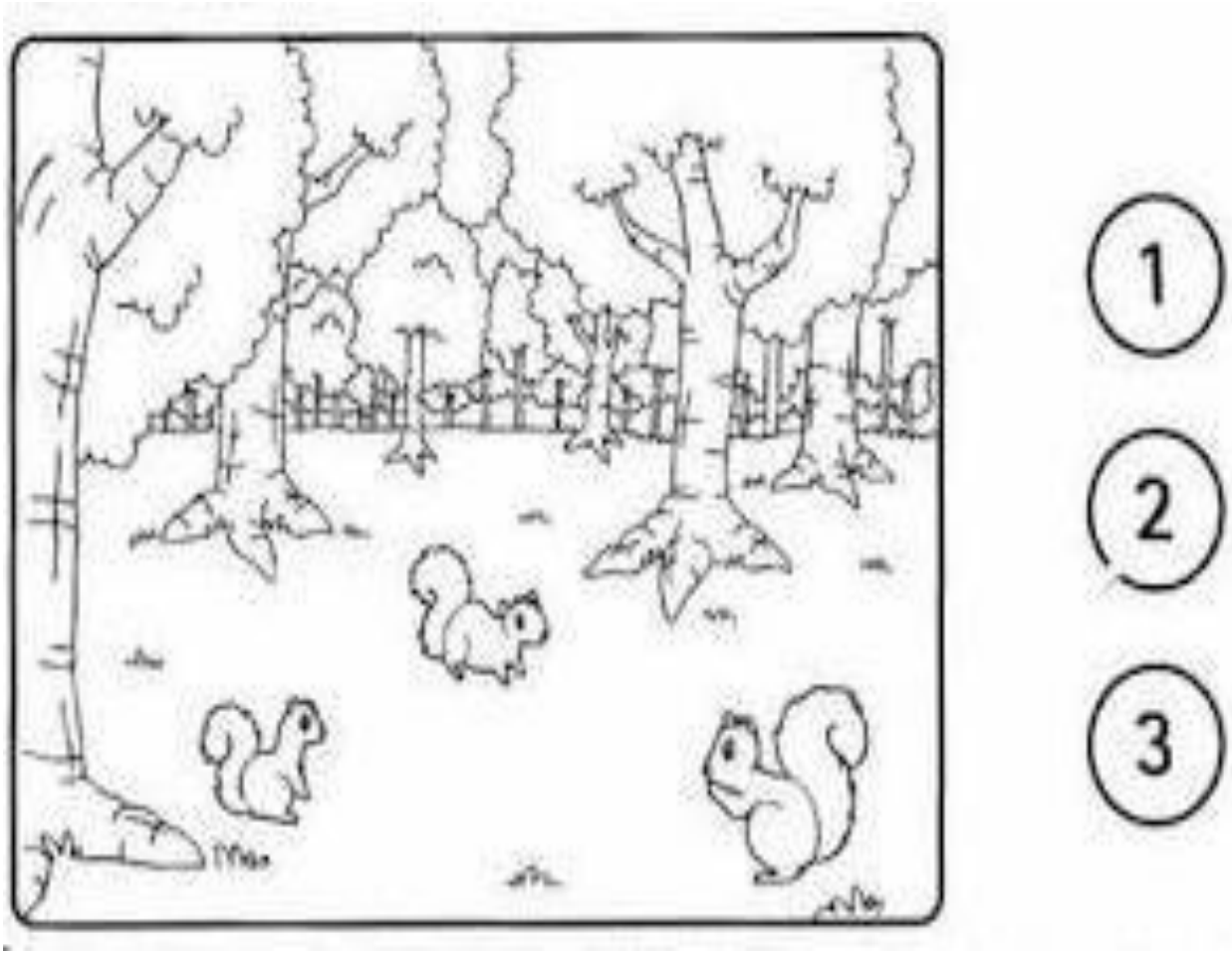

Quantos esquilos estão na floresta? Pinte de azul a resposta certa.